Prénom : …… **Date : ……**

Mesure – CE2 **L'heure** **Fiche n°5**

http://lutinbazar.eklablog.com/

Objectif : Je sais lire les heures et les minutes.

1.

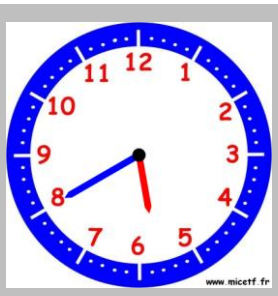

Écris les heures de ces horloges de deux manières différentes comme dans l'exemple.

5 h 40 min

6 heures moins vingt

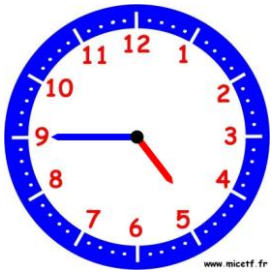

…….. h …….. min

……

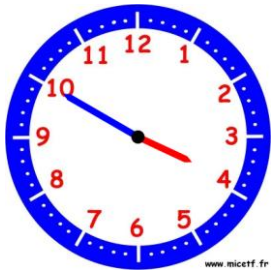

…….. h …….. min

……

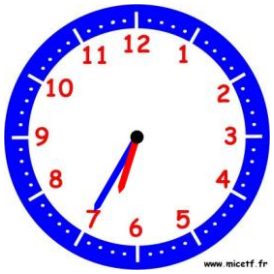

…….. h …….. min

……

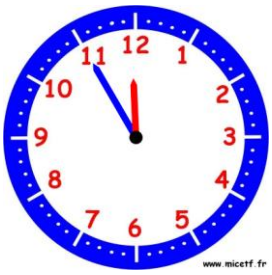

…….. h …….. min

……

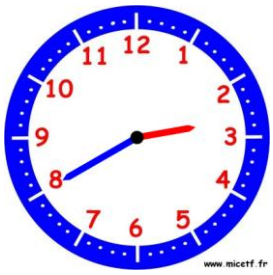

…….. h …….. min

……

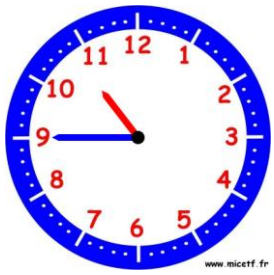

…….. h …….. min

……

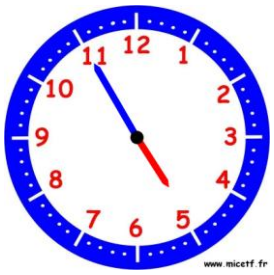

…….. h …….. min

……

2. **Place les aiguilles selon les heures indiquées.**

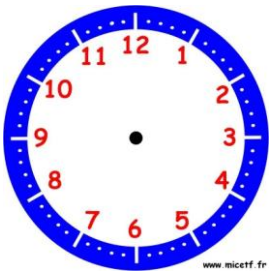

13 h 40 min

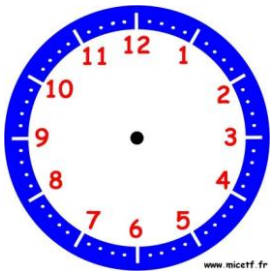

8 heures moins vingt-cinq

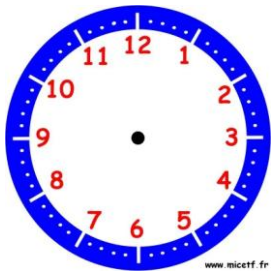

2 heures moins le quart

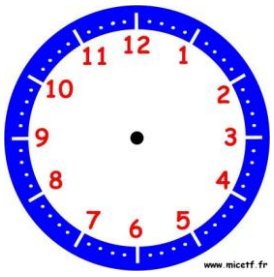

15 h 55 min

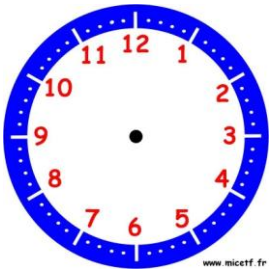

7 heures moins dix

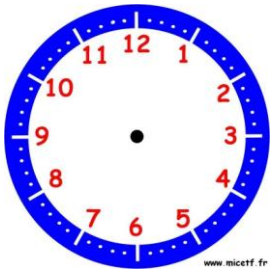

22 h 35 min

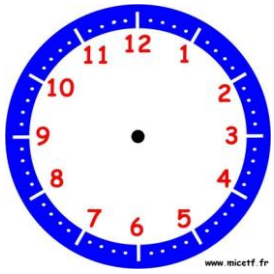

Midi moins le quart

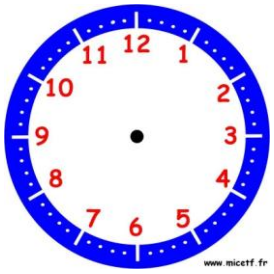

16 heures moins vingt

Made With Pdf Office